Jeudi 16 avril

Mathématiques
CE1

Calcul réfléchi

Thème : les tables d’addition

Les tables d'addition

+	1	2	3	4	5	6	7	8	9
1	2	3	4	5	6	7	8	9	10
2	3	4	5					10	
3	4	5	6				10		
4	5			8		10			
5	6				10				
6	7			10		12			
7	8		10				14		
8	9	10						16	
9	10								18

Les tables d'addition

a. 5 + 7 = ...

b. 6 + 3 = ...

c. 2 + 6 = ...

d. 7 + 9 = ...

e. 4 + 8 = ...

f. 5 + 8 = ...

g. 7 + 5 = ...

h. 9 + 6 = ...

i. 7 + 8 = ...

j. 9 + 7 = ...

k. 6 + 5 = ...

l. 8 + 9 = ...

+	1	2	3	4	5	6	7	8	9
1	2	3	4	5	6	7	8	9	10
2	3	4	5					10	
3	4	5	6				10		
4	5			8		10			
5	6				10				
6	7			10		12			
7	8		10				14		
8	9	10						16	
9	10								18

Les tables d'addition

a. 4 + … = 11

b. … + 6 = 13

c. … + 8 = 15

d. 5 + … = 12

e. 9 + … = 16

f. 3 + … = 8

g. 7 + … = 16

h. … + 8 = 12

+	1	2	3	4	5	6	7	8	9
1	2	3	4	5	6	7	8	9	10
2	3	4	5					10	
3	4	5	6				10		
4	5			8		10			
5	6				10				
6	7			10		12			
7	8		10				14		
8	9	10						16	
9	10								18

Numération

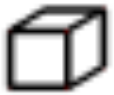

un petit cube
une unité isolée

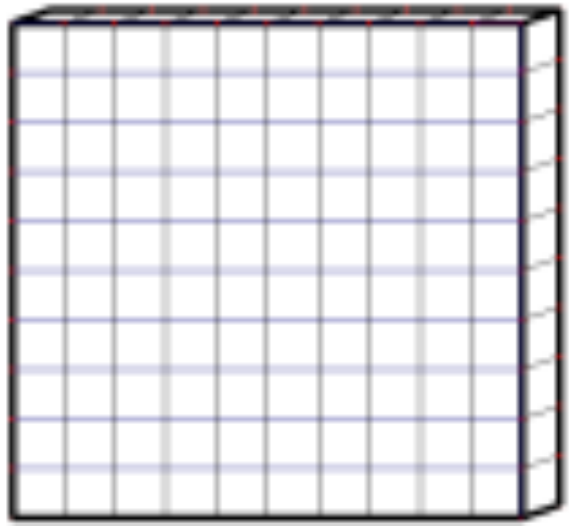

Une plaque
Une dizaine de barres
Une centaine de petits cubes

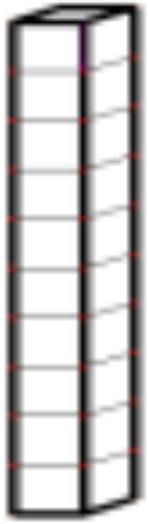

une barre
une dizaine de petits cubes

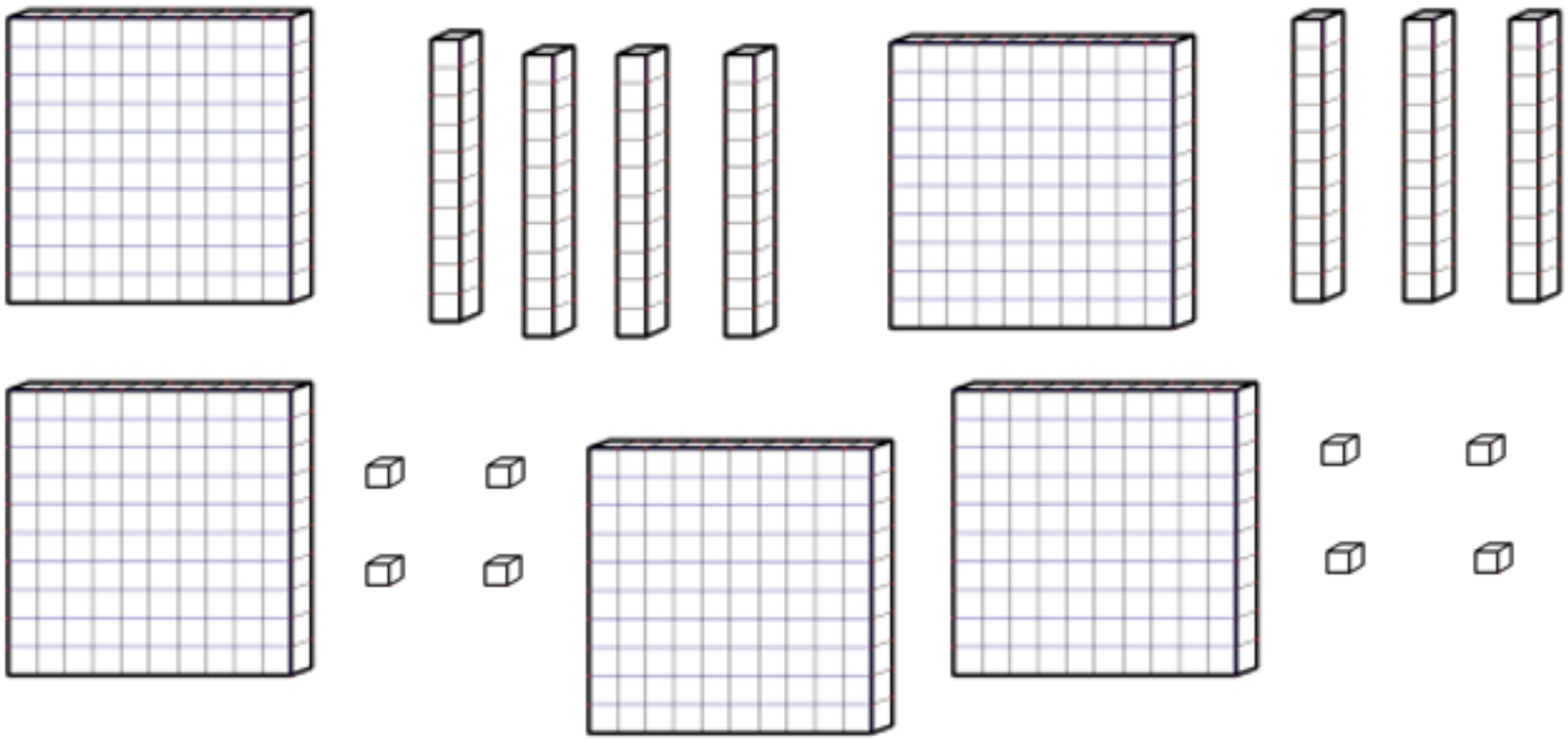

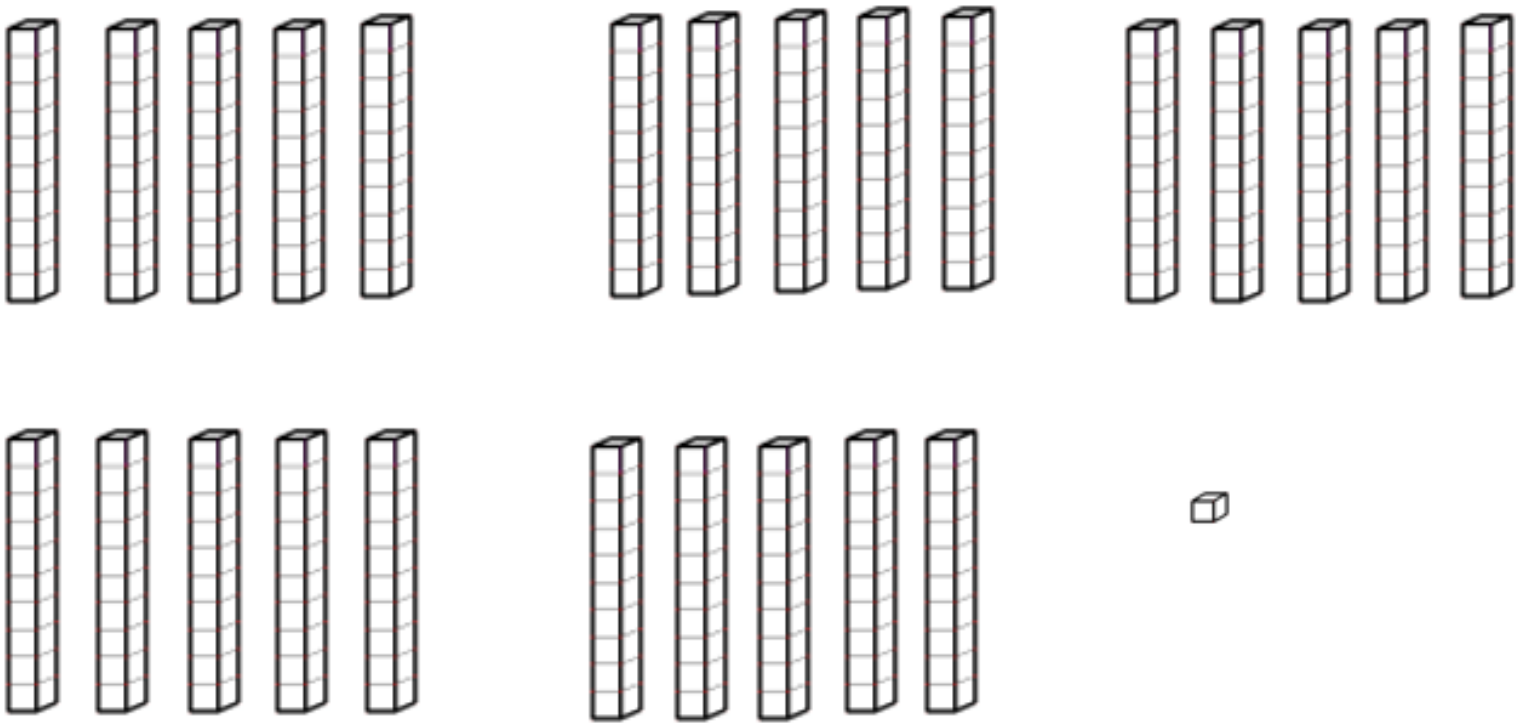

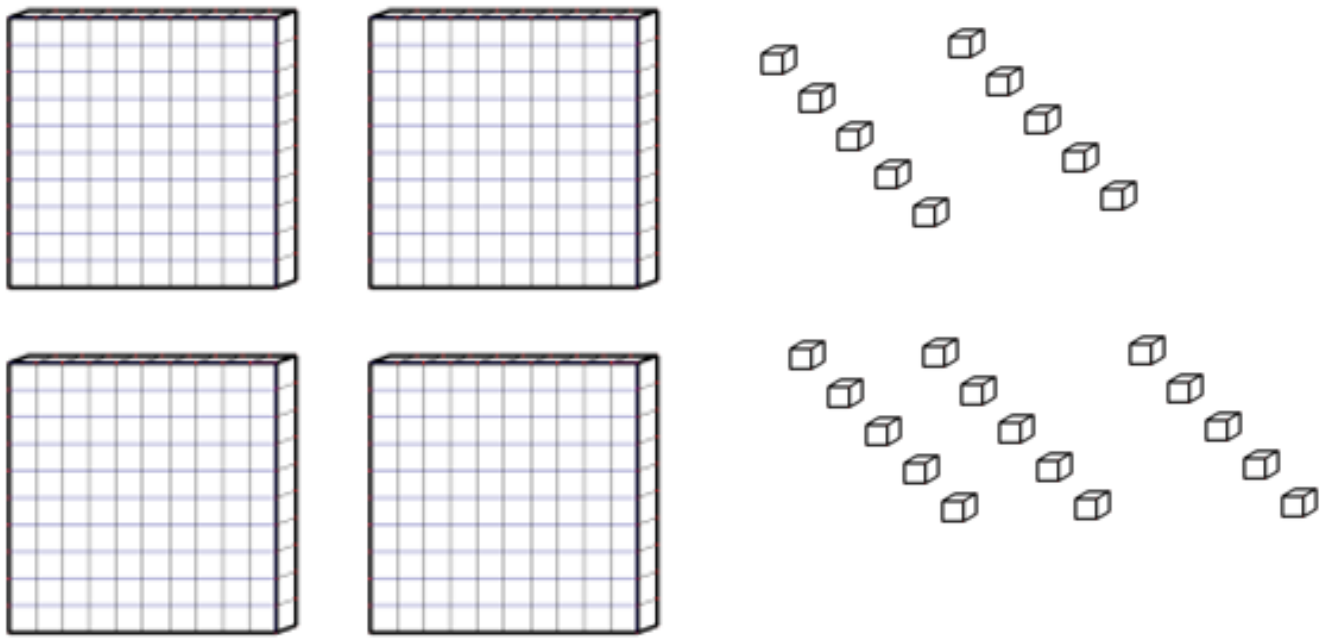

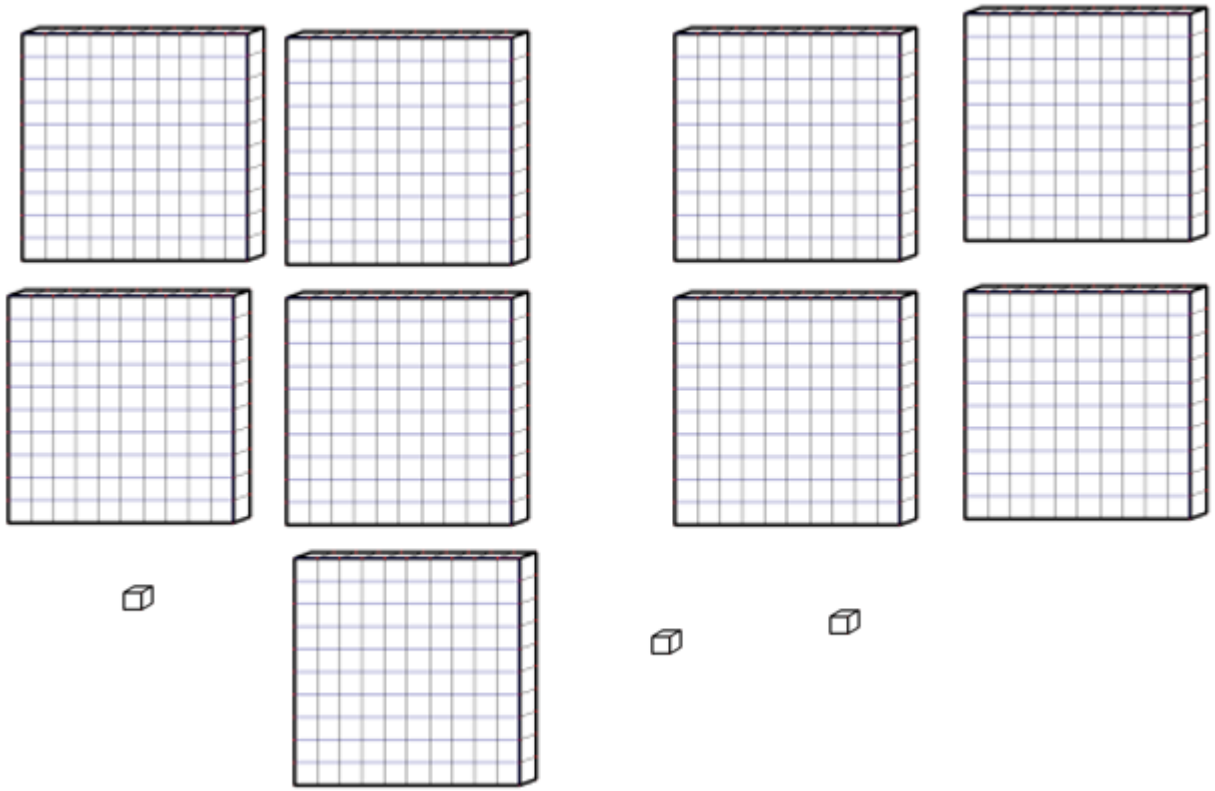

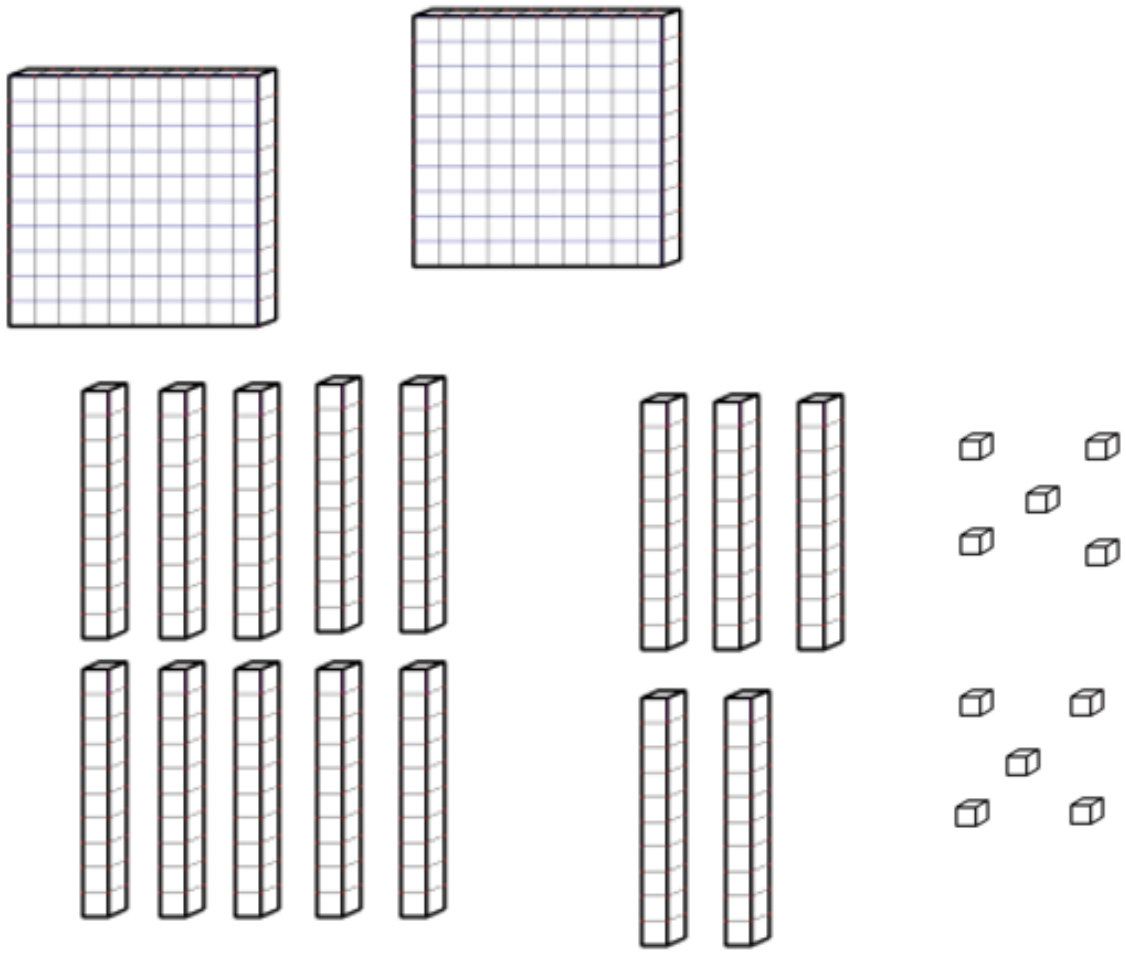

578 –

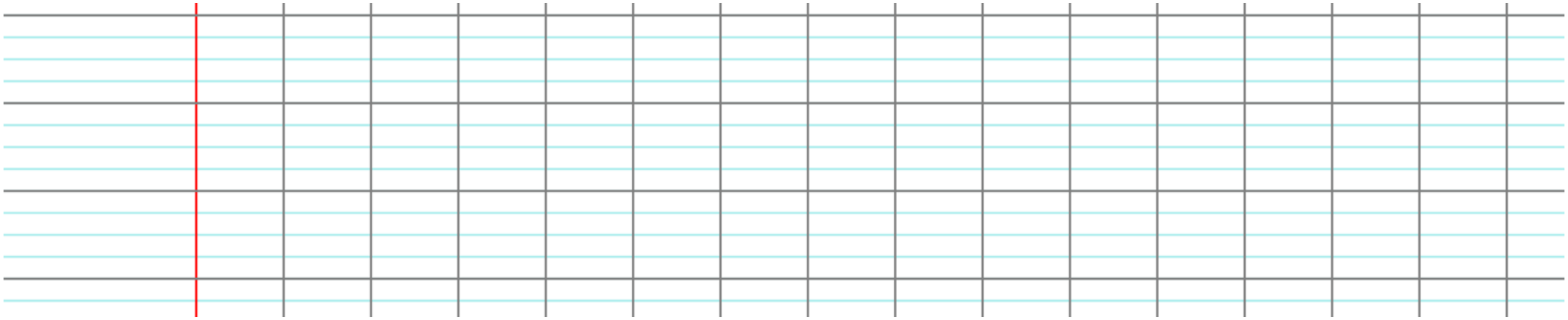

251 – 425 – 903 – 360

Problèmes

Problème n°1

Problème énoncé à l’oral

Problème n°1

Problème n°2

Dans l’armoire de la classe, il y a 150 albums de jeunesse.
30 albums ont été empruntés et 10 ont été rendus.
Combien reste-t-il d’albums dans l’armoire ?

Problème n°2

Dans l’armoire de la classe, il y a 150 albums de jeunesse.
30 albums ont été empruntés et 10 ont été rendus.
Combien reste-t-il d’albums dans l’armoire ?